Representar una recta concurrente a las dadas

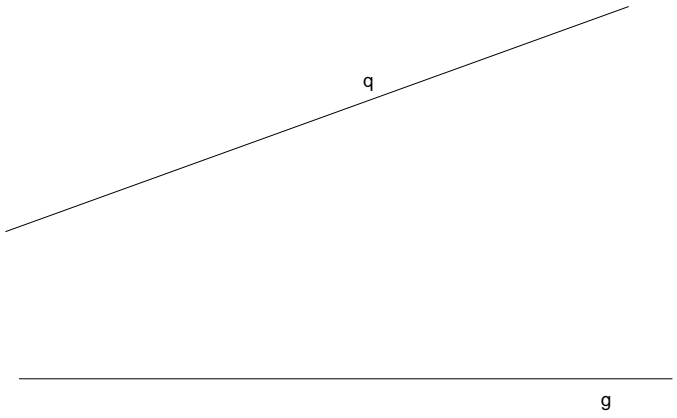

Trazar la bisectriz al ángulo mixtilíneo conocido

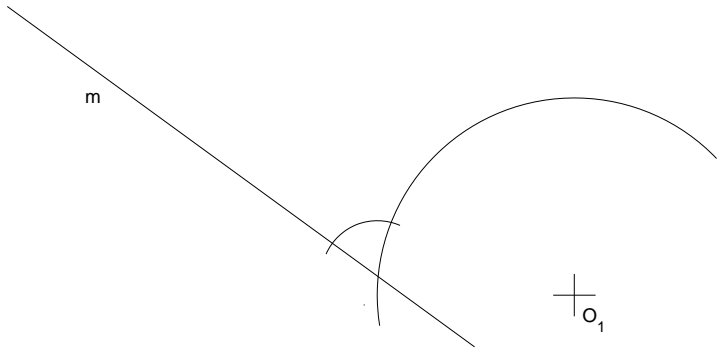

Divide este ángulo en tres partes iguales.

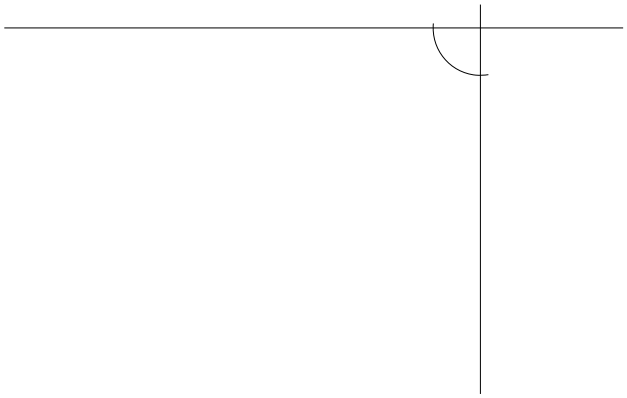

Hallar la MEDIA PROPORCIONAL a los dos segmentos dados.

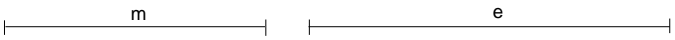

Hallar la CUARTA PROPORCIONAL de estos segmentos conocidos.

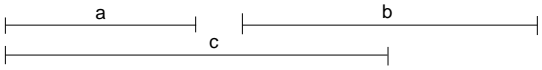

Dividir este segmento en 13 partes iguales.

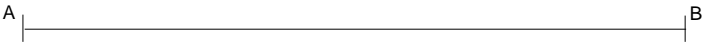

Dividir este ángulo en 8 partes iguales.

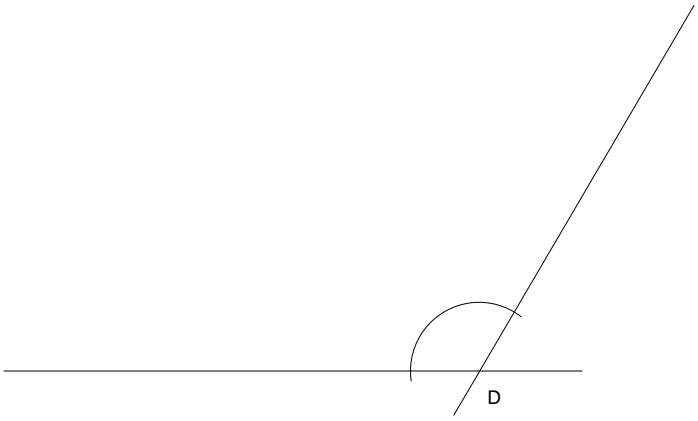

Calcular la longitud de la Circunferencia que pasa por los tres puntos conocidos.

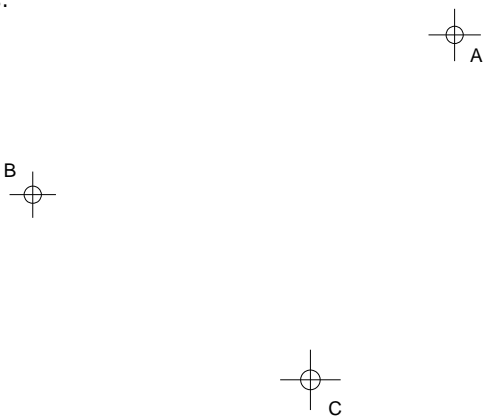

© Rafael Rodríguez R.